Projet Architecture EPI 3.

Trouve le motif de base le plus petit possible nécessaire pour construire ces rosaces du canton de Montmédy par **rotation**.
Précise l'**angle** de cette rotation. Pour les photos A, B et C, ne pas tenir compte du "cœur" de la rosace.
Attention, certaines rosaces n'apparaissent pas entièrement sur les photos !

A

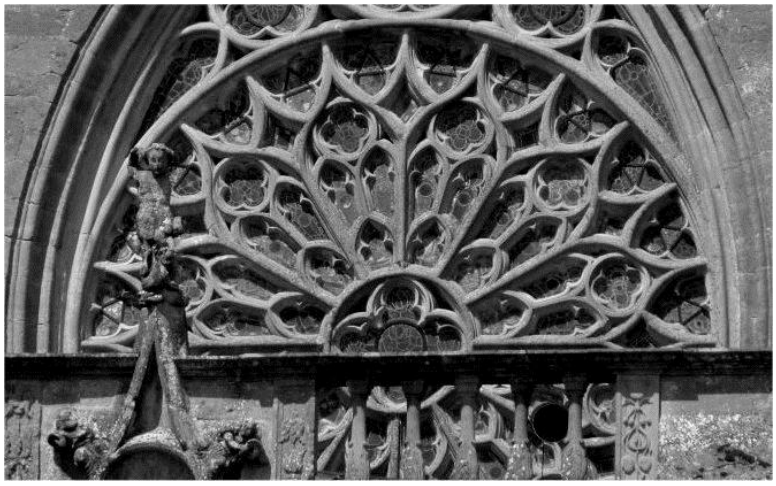

D

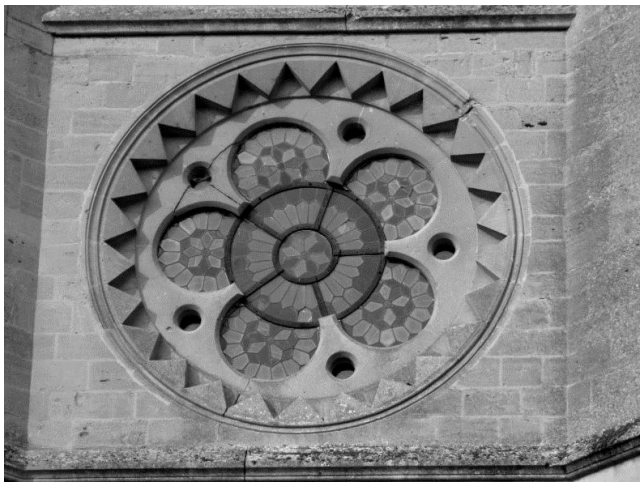

B

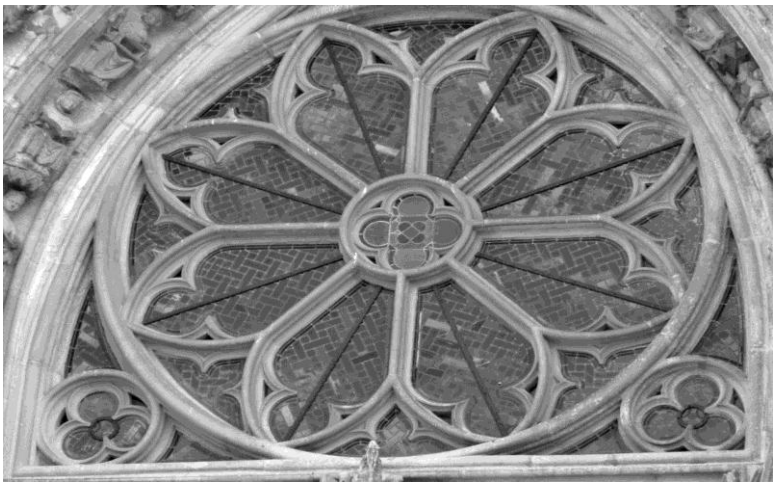

E

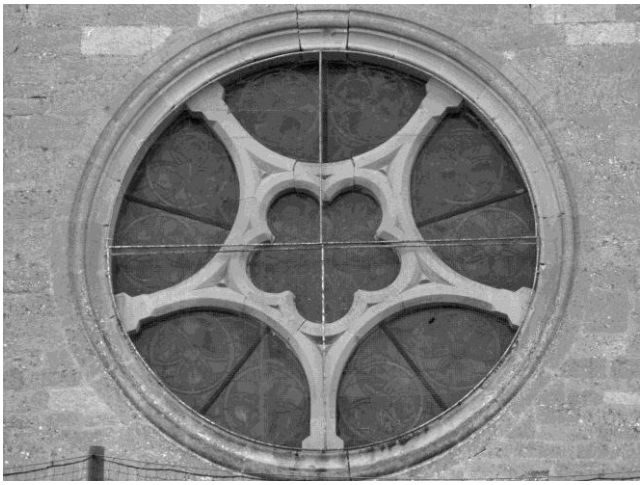

C

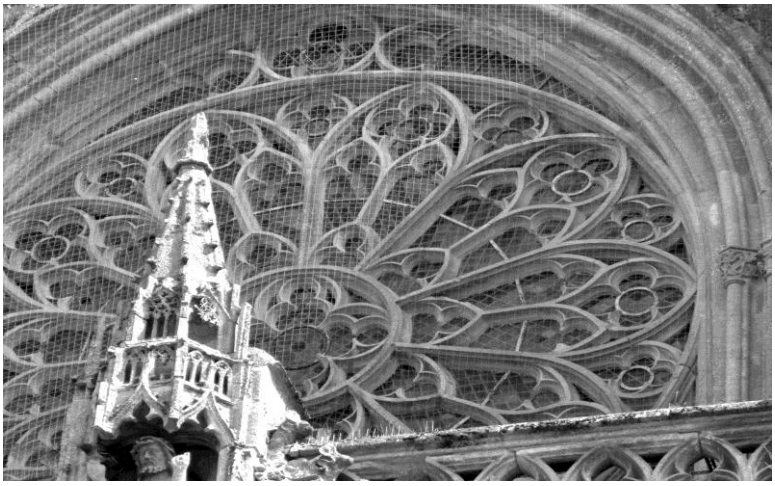

F

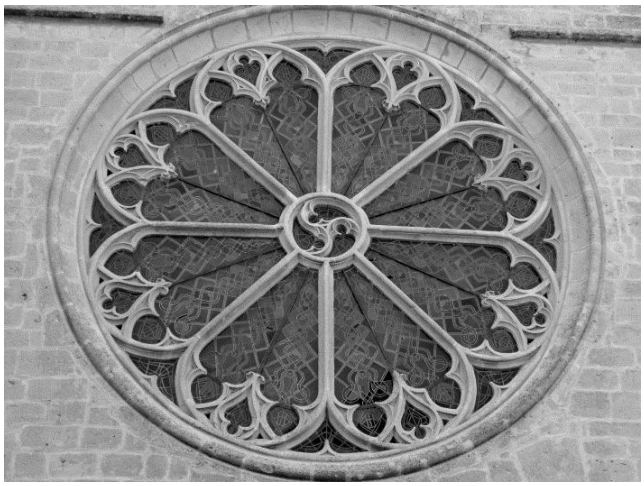

Mais au fait…
Où ont été prises ces photos ?

Photos : J. Agamis